Pune-ți mintea la încercare!

4

Activități distractive care dezvoltă inteligența

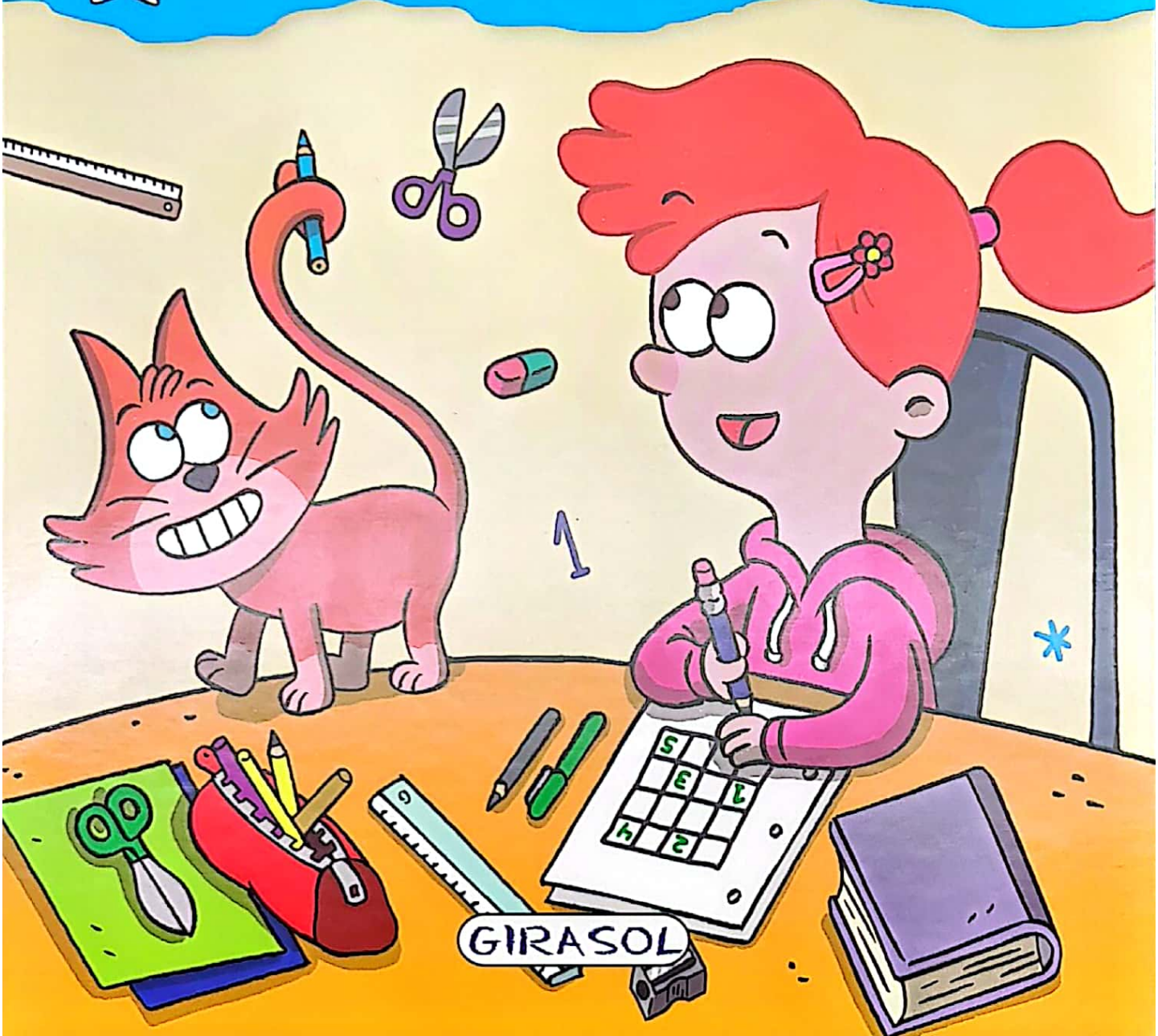

GIRASOL

Logica triunghiurilor

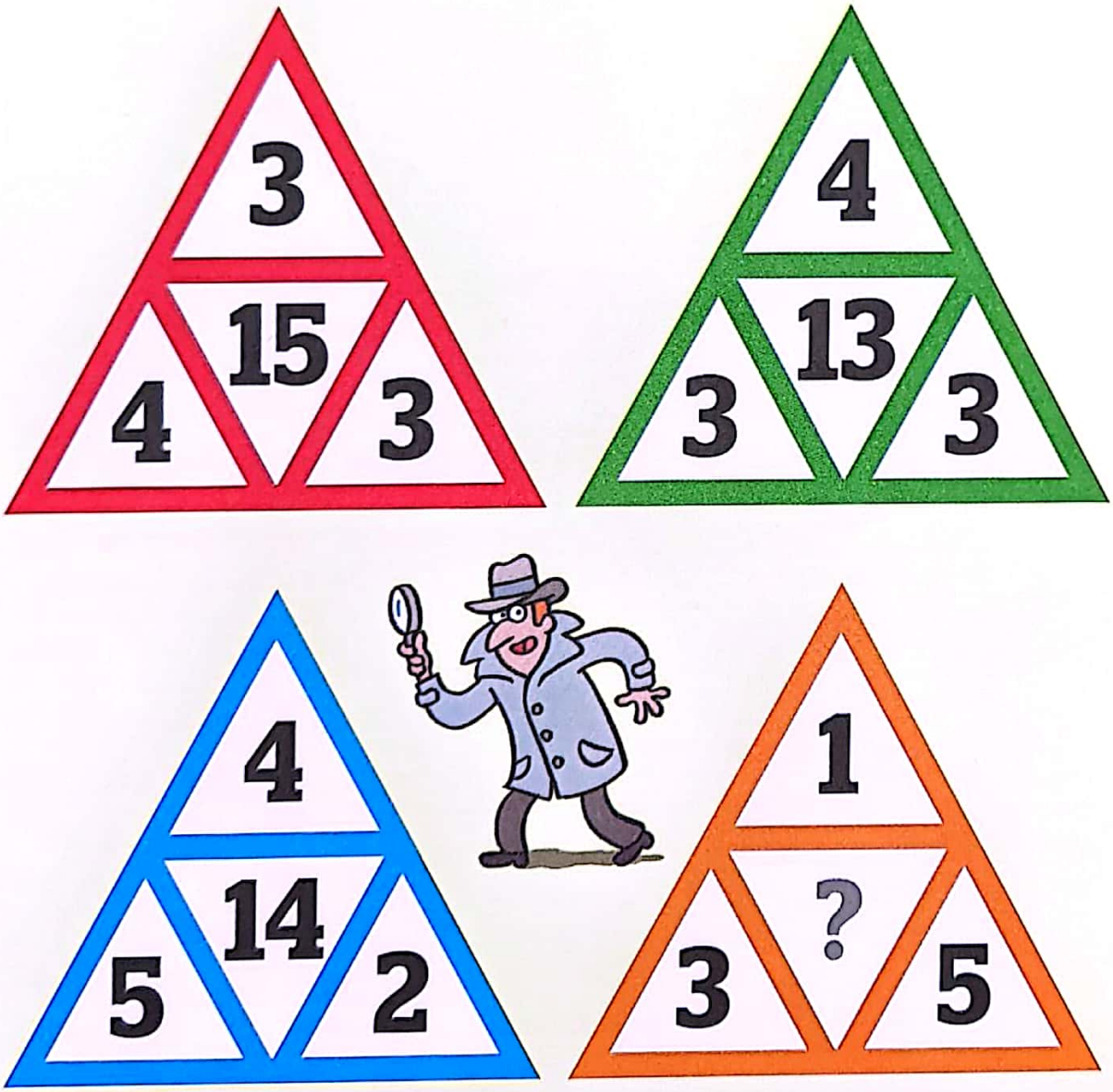

Urmând logica primelor trei triunghiuri, care număr lipsește în ultimul dintre ele?

Care lipsește?

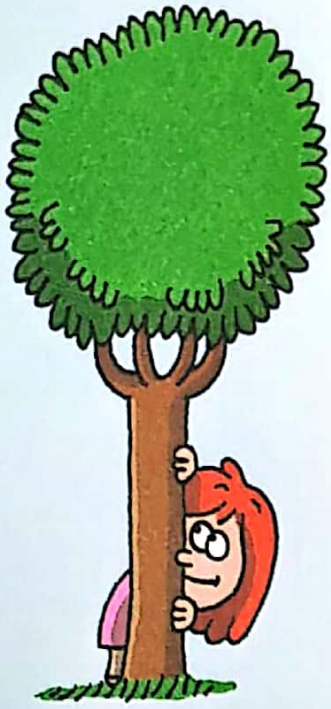

Urmează logica primelor trei rânduri de numere și vei afla numărul care completează rândul de jos.

2	4	12
5	10	30
4	8	?

Ori, plus, minus

Calculează! Pune semnele de adunare, scădere și înmulțire în locurile corecte pentru a obține numărul final. Folosește paranteze unde e nevoie.

7 ◯ 5 ◯ 9 ◯ 4 = 12

Bucată cu bucată!

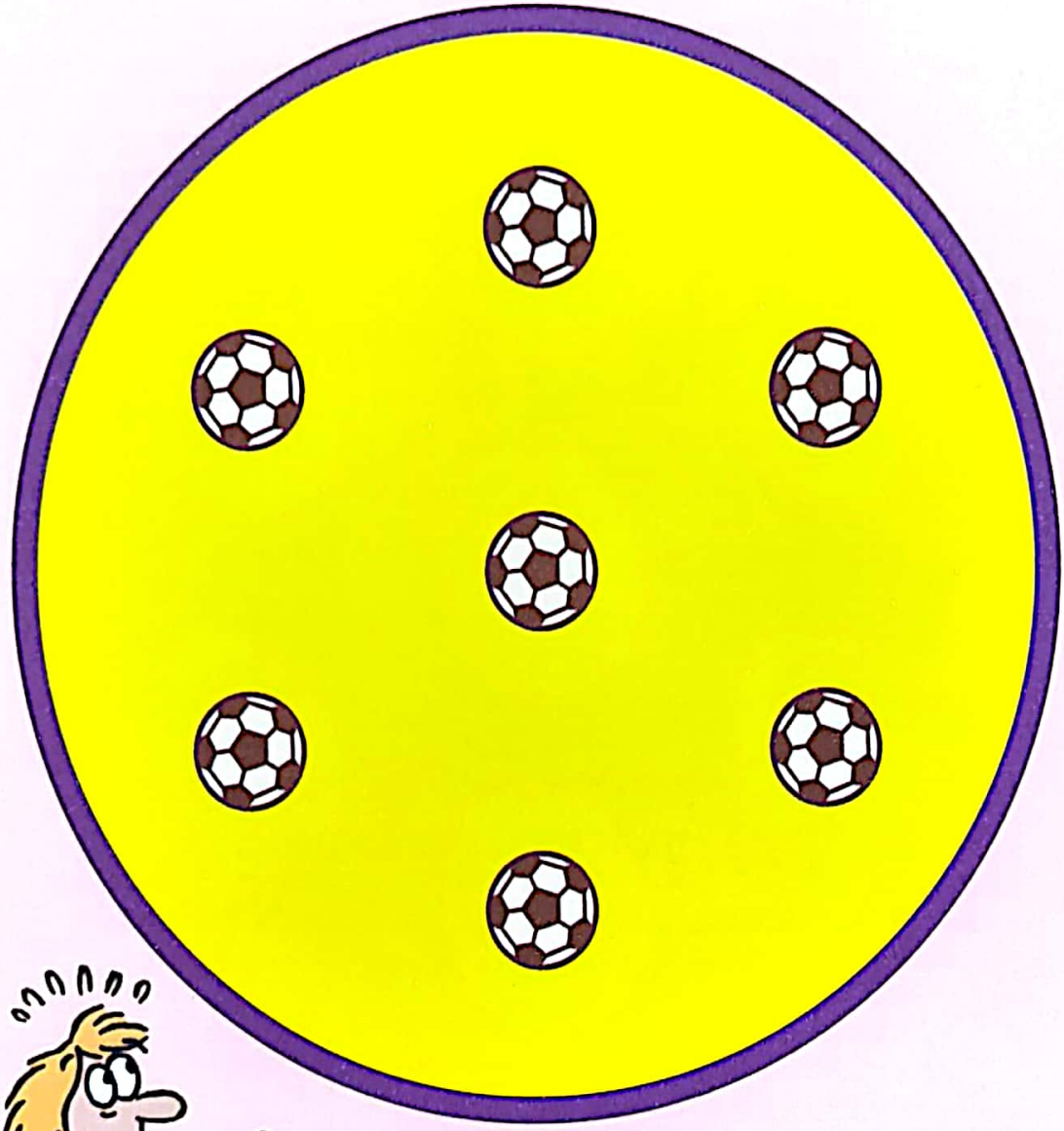

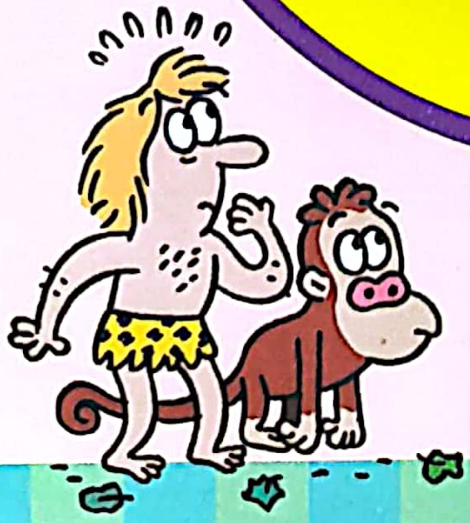

Împarte cercul folosind numai trei drepte astfel încât în fiecare parte să rămână o singură minge.

Logica dominoului

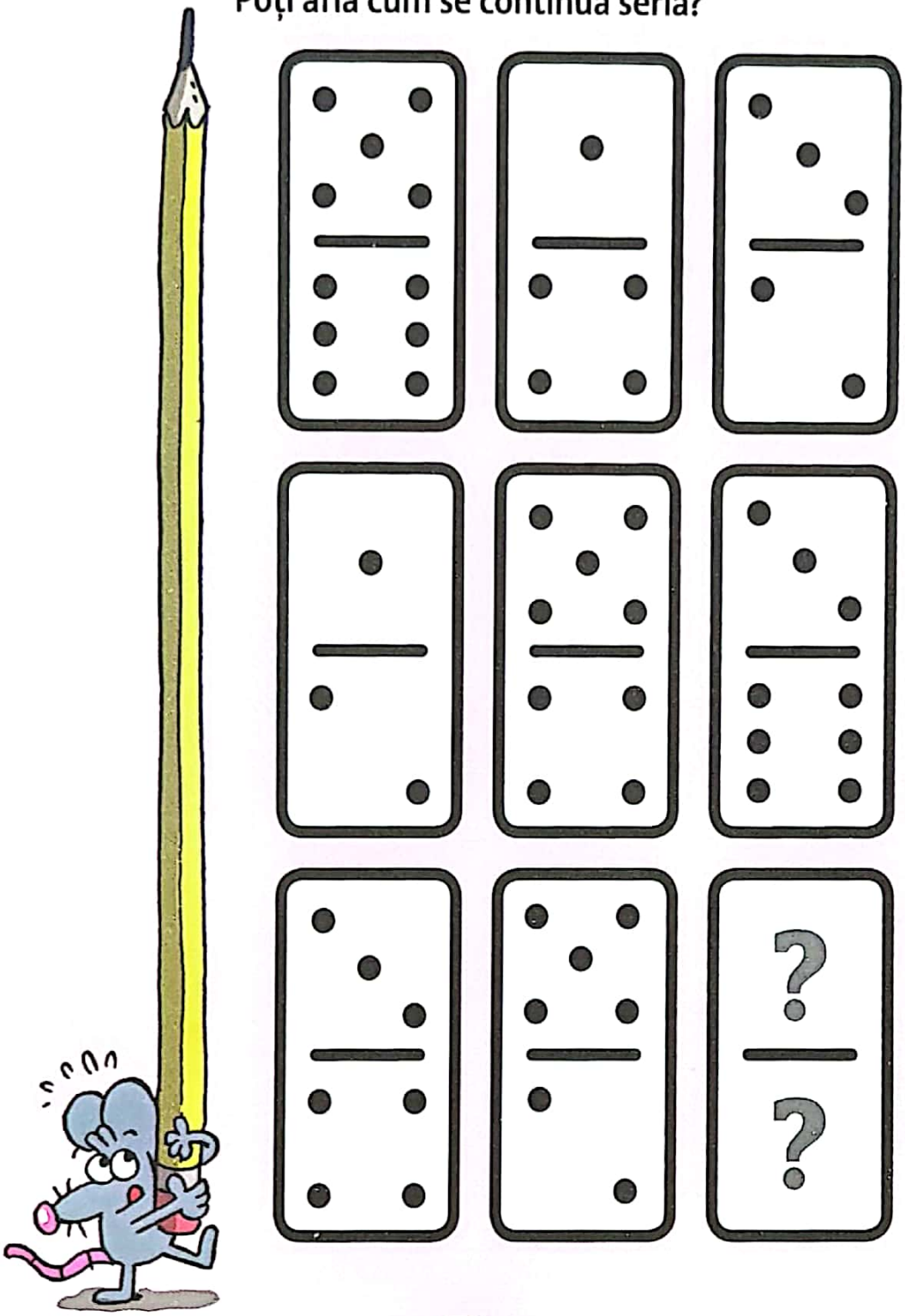

Aceste piese de domino au o ordine logică.
Poți afla cum se continuă seria?