Pune-ți mintea la încercare!

2

Activități distractive care dezvoltă inteligența

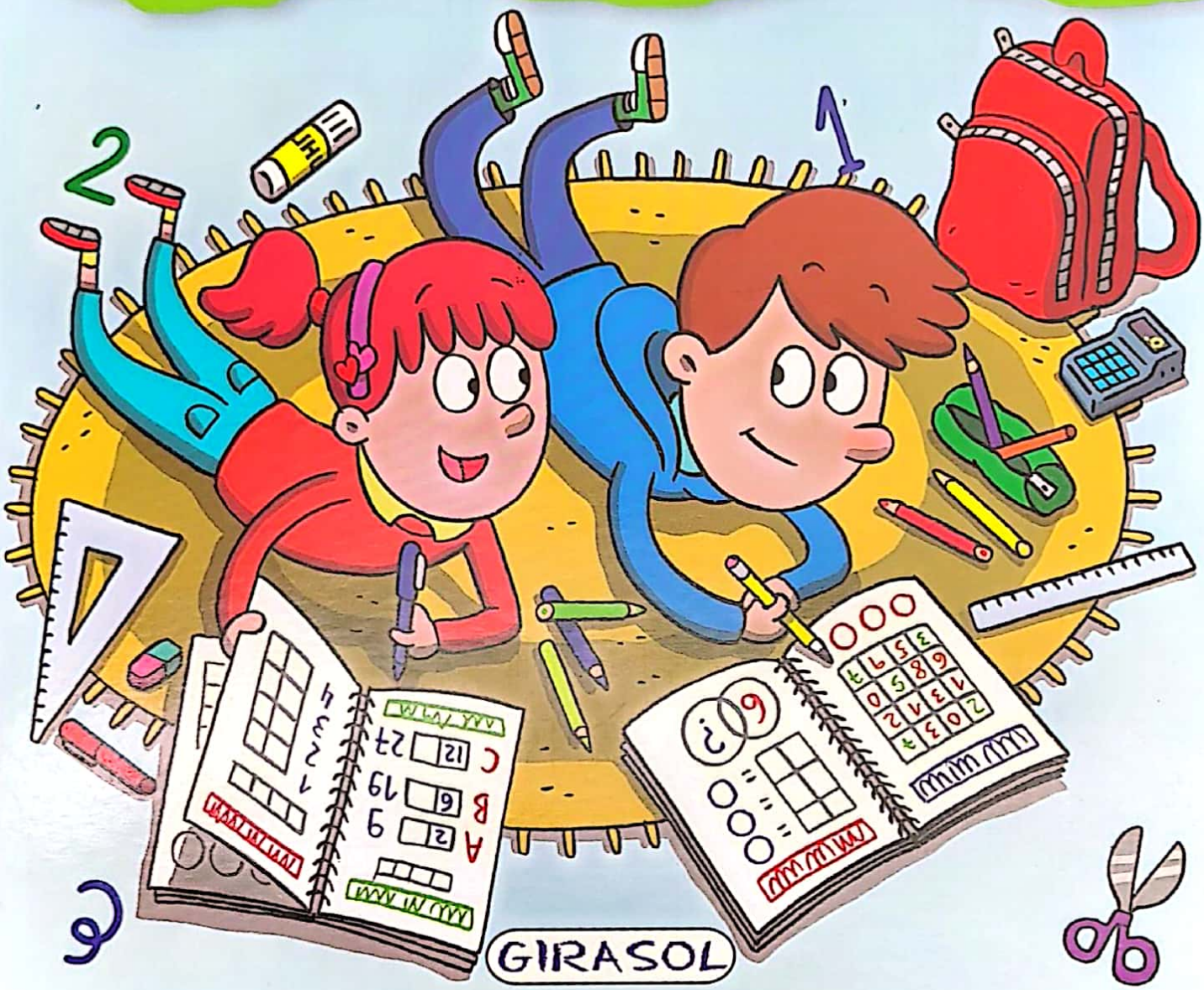

GIRASOL

Cifre absente

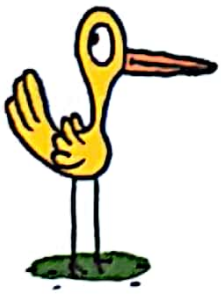

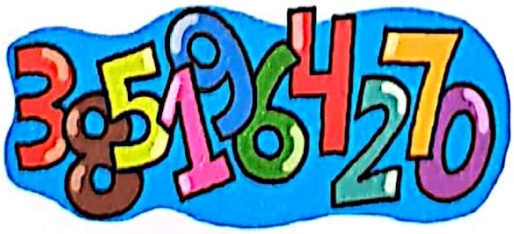

Completează această piramidă în care fiecare număr este rezultatul sumei celor două numere de sub el.

		32		
	9			
		5	3	
0				2

Aceeași sumă

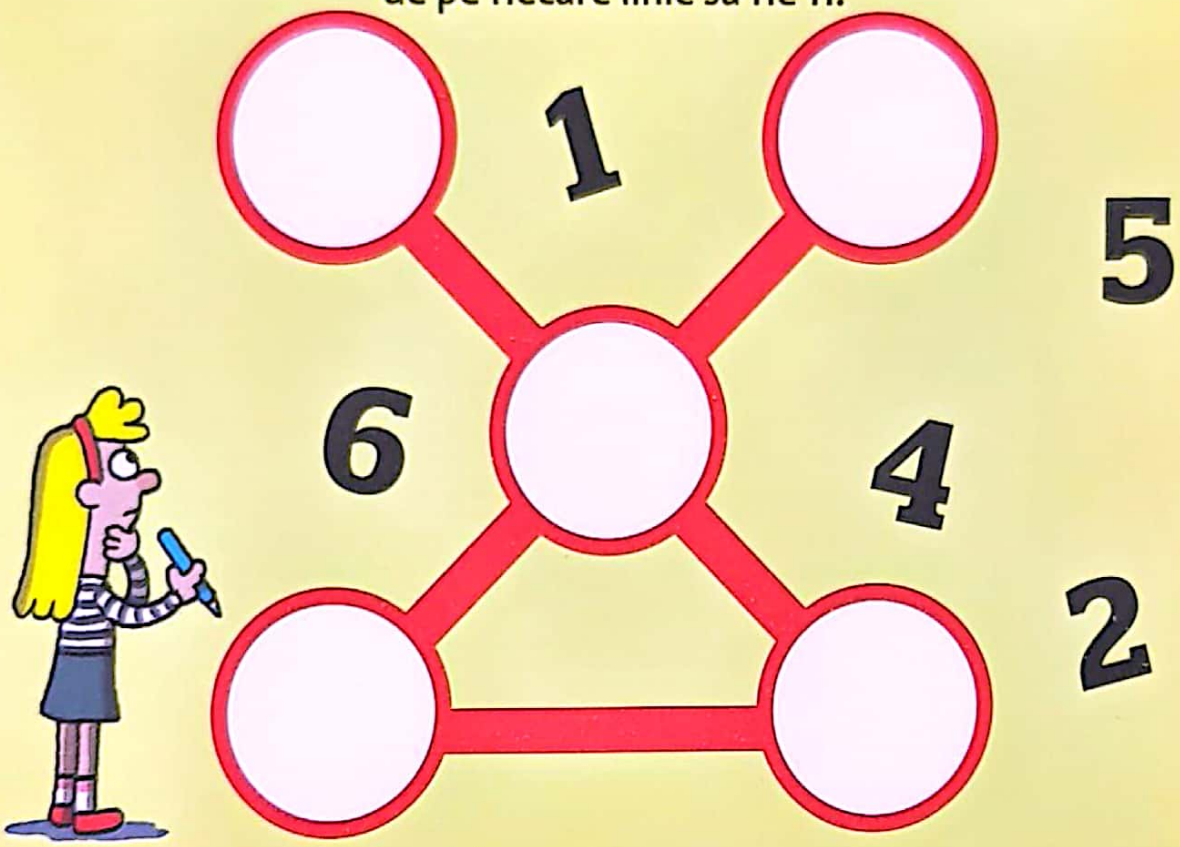

Așază numerele 1, 2, 4, 5 și 6 în așa fel încât suma numerelor de pe fiecare linie să fie 11.

Logica dominoului

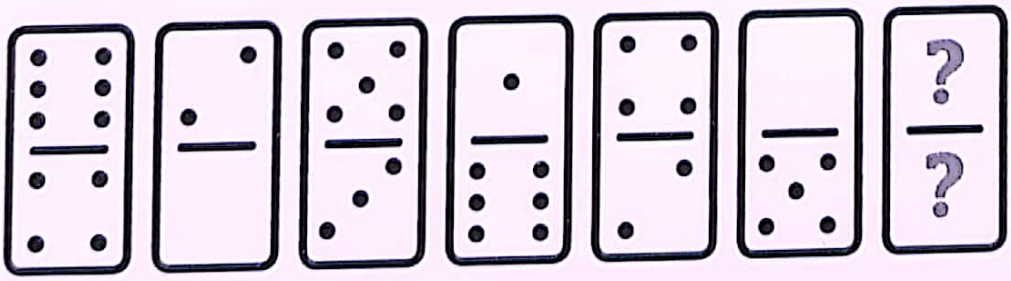

Aceste piese de domino au o ordine logică.
Poți afla cum se continuă seria?

Sume egale

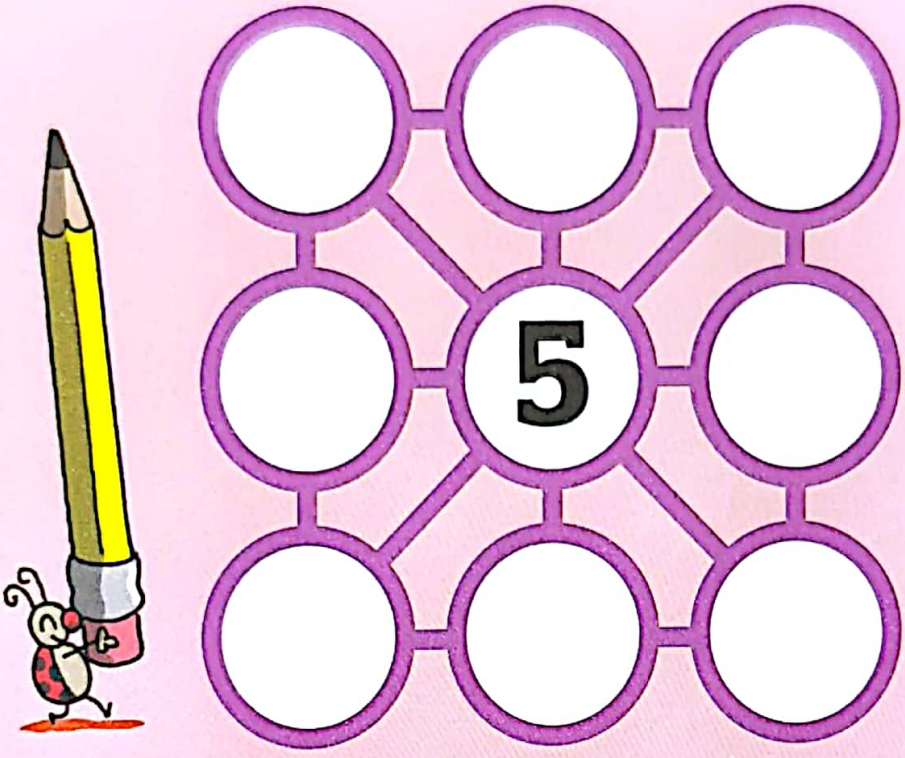

Completează cercurile cu numere de la 1 la 9 (mai puțin 5), astfel încât suma cifrelor de pe fiecare coloană, rând și diagonală să fie aceeași.

Ce urmează?

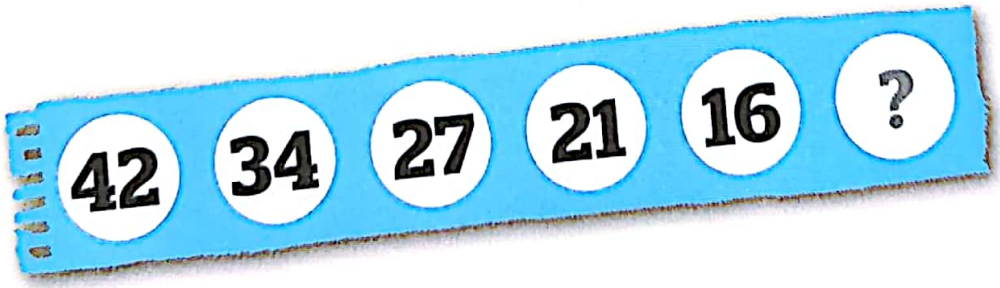

Acest șir de numere are o logică. Când o descoperi, vei putea spune care cifră lipsește!

Puzzle

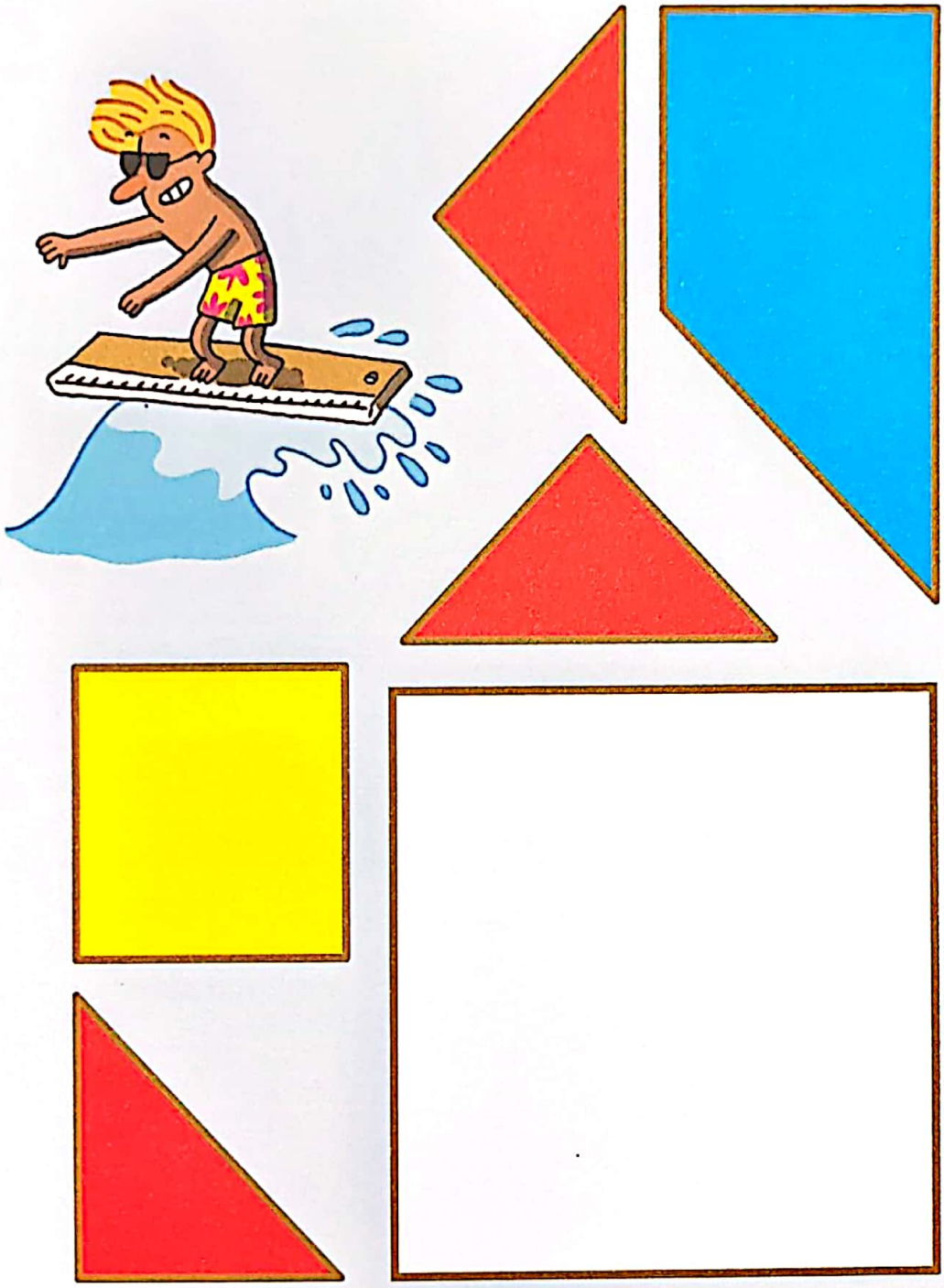

Așază cele cinci forme colorate în interiorul pătratului alb.
Se potrivesc perfect!