MATE 2000+
Inițiere

Nume: .....

Prenume: .....

Clasă: .....

Școală: .....

.....

EDITURA PARALELA 45

EDITURA PARALELA 45
EDUCAȚIONAL

Acest auxiliar didactic este aprobat pentru utilizarea în unitățile de învățământ preuniversitar prin O.M.E.N. nr. 4696/02.08.2019.
Lucrarea este elaborată în conformitate cu Programa școlară în vigoare pentru clasa a VII-a, aprobată prin O.M.E.N. nr. 3393/28.02.2017.

Referinţă ştiinţifică: Lucrarea a fost definitivată prin contribuţia şi recomandările Comisiei ştiinţifice şi metodice a publicaţiilor Societăţii de Ştiinţe Matematice din România. Aceasta şi-a dat avizul favorabil în ceea ce priveşte alcătuirea şi conţinutul matematic.

Redactare: Daniel Mitran
Tehnoredactare: Iuliana Ene
Pregătire de tipar: Marius Badea
Design copertă: Mirona Pintilie

Descrierea CIP a Bibliotecii Naţionale a României
TUDOR, ION
Matematică : algebră, geometrie : modalităţi de lucru diferenţiate, pregătire suplimentară prin planuri individualizate : caiet de lucru : 7 /
Ion Tudor. - Ed. a 4-a, rev.. - Piteşti : Paralela 45, 2020-
2 vol.
ISBN 978-973-47-3234-0
Partea 1. - 2020. - ISBN 978-973-47-3235-7

51

COMENZI – CARTEA PRIN POŞTĂ

EDITURA PARALELA 45
Bulevardul Republicii, Nr. 148, Clădirea C1, etaj 4, Piteşti, jud. Argeş, cod 110177
Tel.: 0248 633 130; 0753 040 444; 0721 247 918
Tel./fax: 0248 214 533; 0248 631 439; 0248 631 492
E-mail: **comenzi@edituraparalela45.ro**
sau accesaţi **www.edituraparalela45.ro**

Tiparul executat la tipografia *Editurii Paralela 45*
E-mail: tipografie@edituraparalela45.ro

Copyright © Editura Paralela 45, 2020
Prezenta lucrare foloseşte denumiri ce constituie mărci înregistrate,
iar conţinutul este protejat de legislaţia privind dreptul de proprietate intelectuală.
www.edituraparalela45.ro

EDITURA PARALELA 45

Ion TUDOR

matematică

algebră, geometrie

• Modalităţi de lucru diferenţiate
• Pregătire suplimentară prin planuri individualizate

Caiet de lucru

Partea I

7

Ediţia a IV-a,
revizuită

ÎNVĂȚARE DE INIȚIERE
susținere, remediere

Editura Paralela 45

EDITURA PARALELA 45

Stimate cadre didactice/dragi elevi,

Vă mulţumim că şi în acest an şcolar aţi ales să utilizaţi auxiliarele din colecţia **Mate 2000+**!

Mate 2000+ este cea mai longevivă colecţie din domeniul educaţional la nivel naţional şi, pentru multe generaţii de elevi, astăzi părinţi, reprezintă sinonimul reuşitei în carieră şi de ce nu, în viaţă. Concepută şi gândită de un colectiv de specialişti în domeniul educaţiei ca un produs unic pe piaţa editorială din România, **MATE 2000+** a reuşit să se impună, fiind în acest moment lider pe piaţa auxiliarelor şcolare dedicate matematicii.

Tehnologia a evoluat, vremurile s-au schimbat, iar toate acestea ne fac să credem că şi modul de abordare a predării se va schimba treptat. Fideli dezideratului de a oferi elevilor informaţii de un real folos, avem deosebita plăcere de a vă prezenta **Aplicaţia MATE 2000+**. Creată într-un mod intuitiv, disponibilă atât în Apple Store, cât şi în Play Store, cu secţiuni dedicate elevilor şi profesorilor, aplicaţia îmbogăţeşte partea teoretică din auxiliarele noastre.

Rolul aplicaţiei MATE 2000+ este de a oferi elevilor posibilitatea de a urmări într-un mod sistematizat conţinuturile esenţiale din programă, iar pentru profesori reprezintă un sprijin important pentru organizarea eficientă a lecţiilor, atât la clasă, cât şi în sistem online.

Pentru a accesa aplicaţia urmaţi indicaţiile din insertul auxiliarului pe care tocmai l-aţi achiziţionat.

Vă dorim o experienţă de utilizare excelentă!
Echipa Editurii Paralela 45

Scanează codul QR pentru a accesa aplicaţia MATE 2000+

EDITURA PARALELA 45

ALGEBRĂ

Capitolul I

MULȚIMEA NUMERELOR REALE

Lecția 1. Rădăcina pătrată a pătratului unui număr natural. Estimarea rădăcinii pătrate dintr-un număr rațional

Citesc şi reţin

Definiţie: Un număr natural a se numeşte **pătrat perfect** dacă există un număr natural b, astfel încât $a = b^2$.

Exemple: $9 = 3^2$, $25 = 5^2$, $100 = 10^2$.

Observaţie: Dacă a, $a \neq 0$, este un număr natural pătrat perfect, atunci există două numere întregi b şi $-b$ cu proprietatea că $a = b^2 = (-b)^2$.

Exemple: $1 = 1^2 = (-1)^2$, $4 = 2^2 = (-2)^2$, $9 = 3^2 = (-3)^2$.

Definiţie: Rădăcina pătrată a numărului natural pătrat perfect a ($a = b^2$, $b \in \mathbb{Z}$) este numărul natural $|b|$. Notăm $\sqrt{a} = |b|$.

Exemple: $\sqrt{5^2} = 5$; $\sqrt{19^2} = 19$; $\sqrt{(-11)^2} = |-11| = 11$.

Observaţii:

1. Dacă $a = b^2$, $b \in \mathbb{N}$, atunci $\sqrt{a} = b$.

2. Dacă $a \in \mathbb{N}$ şi $b \in \mathbb{N}^*$, atunci $\sqrt{\frac{a}{b}} = \frac{\sqrt{a}}{\sqrt{b}}$.

Cum se aplică?

1. Calculaţi:

a) $\sqrt{25}$; b) $\sqrt{81}$.

Soluţie:

a) $\sqrt{25} = \sqrt{5^2} = 5$; b) $\sqrt{81} = \sqrt{9^2} = 9$.

2. Calculaţi:

a) $\sqrt{\frac{49}{64}}$; b) $\sqrt{\frac{48}{75}}$.

Soluţie:

a) $\sqrt{\frac{49}{64}} = \sqrt{\frac{7^2}{8^2}} = \frac{7}{8}$; b) $\sqrt{\frac{48^{(3}}{75}} = \sqrt{\frac{16}{25}} = \sqrt{\frac{4^2}{5^2}} = \frac{4}{5}$.

EDITURA PARALELA 45

3. Determinaţi cardinalul mulţimii $A = \{n \in \mathbb{N} \mid 5 < \sqrt{n} \leq 6\}$.

Soluţie:

$5 < \sqrt{n} \leq 6$, deci $25 < n \leq 36$, de unde rezultă $A = \{26, 27, 28, 29, 30, 31, 32, 33, 34, 35, 36\}$, prin urmare card $A = 11$.

Ştiu să rezolv

Exerciţii şi probleme de dificultate minimă

1. Arătaţi că următoarele numere naturale sunt pătrate perfecte:

a) 16 = ...; b) 36 = ...; c) 49 = ...; d) 64 = ...; e) 81 = ...;
f) 100 = ...; g) 144 = ...; h) 196 = ...; i) 324 = ...; j) 400 = ...

2. Citiţi următoarele propoziţii:

a) $\sqrt{25} = 5$; b) $\sqrt{169} = 13$; c) $\sqrt{361} = 19$; d) $\sqrt{81} = 9$.

3. Stabiliţi valoarea de adevăr a următoarelor propoziţii:

a) $\sqrt{14^2} = 14$; ☐ b) $\sqrt{19^2} = 19$; ☐ c) $\sqrt{41^2} = 41$; ☐
d) $\sqrt{(-3)^2} = |-3| = 3$; ☐ e) $\sqrt{(-13)^2} = -13$; ☐ f) $\sqrt{(-5)^2} = |-5| = 5$. ☐

4. Calculaţi:

a) $\sqrt{16}$ = ...; b) $\sqrt{25}$ = ...; c) $\sqrt{36}$ = ...; d) $\sqrt{49}$ = ...; e) $\sqrt{64}$ = ...;
f) $\sqrt{100}$ = ...; g) $\sqrt{121}$ = ...; h) $\sqrt{144}$ = ...; i) $\sqrt{225}$ = ...; j) $\sqrt{256}$ = ...

5. Completaţi spaţiile punctate cu răspunsul corect:

a) $\sqrt{(-11)^2}$ = ...; b) $\sqrt{(-23)^2}$ = ...; c) $\sqrt{(-59)^2}$ = ...; d) $\sqrt{(-77)^2}$ = ...

6. Determinaţi mulţimile:

a) $A = \{x \in \mathbb{Z} \mid \sqrt{x^2} = 7\}$ = ...; b) $B = \{x \in \mathbb{Z} \mid \sqrt{x^2} = 8\}$ = ...;

c) $C = \{x \in \mathbb{Z} \mid \sqrt{x^2} = 29\}$ = ...; d) $D = \{x \in \mathbb{Z} \mid \sqrt{x^2} = 67\}$ = ...

7. Calculaţi:

a) $\sqrt{16} + \sqrt{25}$; b) $\sqrt{64} - \sqrt{49}$; c) $\sqrt{36} + \sqrt{81}$; d) $\sqrt{64} + \sqrt{25}$;
e) $\sqrt{81} - \sqrt{36}$ = ...; f) $\sqrt{16} - \sqrt{64}$ = ...

8. Calculaţi:

a) $\left(\sqrt{225} - \sqrt{36}\right) \cdot \sqrt{100}$; b) $\sqrt{121} : \left(\sqrt{25} - \sqrt{256}\right)$; c) $\sqrt{144} : \left(\sqrt{49} - \sqrt{169}\right)$;
d) $\sqrt{196} : \left(\sqrt{64} - \sqrt{100}\right)$ = ...

9. Stabiliţi valoarea de adevăr a propoziţiilor:

a) $\sqrt{\frac{4}{81}} = \frac{2}{9}$; ☐ b) $\sqrt{\frac{49}{25}} = \frac{7}{5}$; ☐ c) $\sqrt{\frac{81}{16}} = \frac{9}{4}$; ☐ d) $\sqrt{\frac{64}{9}} = \frac{8}{3}$. ☐

EDITURA PARALELA 45

10. Calculaţi:

a) $\sqrt{\frac{36}{25}} = \_\_$; b) $\sqrt{\frac{16}{49}} = \_\_$; c) $\sqrt{\frac{64}{81}} = \_\_$; d) $\sqrt{\frac{25}{49}} = \_\_$;

e) $\sqrt{\frac{81}{100}} = \_\_$; f) $\sqrt{\frac{49}{144}} = \_\_$; g) $\sqrt{\frac{225}{64}} = \_\_$; h) $\sqrt{\frac{196}{25}} = \_\_$.

Exerciţii şi probleme de dificultate medie

11. Efectuaţi mai întâi simplificările şi apoi calculaţi:

a) $\sqrt{\frac{27}{12}}$; b) $\sqrt{\frac{18}{32}}$; c) $\sqrt{\frac{45}{20}}$; d) $\sqrt{\frac{75}{108}}$; e) $\sqrt{\frac{96}{294}}$; f) $\sqrt{\frac{175}{567}}$.

12. Calculaţi:

a) $\sqrt{0,75 \cdot 0,(3)}$; b) $\sqrt{0,96 \cdot 0,(6)}$; c) $\sqrt{0,27 \cdot 1,(3)}$; d) $\sqrt{1,35 \cdot 1,(6)}$;

e) $\sqrt{0,3 \cdot 2,1(3)}$; f) $\sqrt{0,6 \cdot 0,2(6)}$; g) $\sqrt{5,5 \cdot 0,6(1)}$; h) $\sqrt{4,5 \cdot 1,3(8)}$.

13. Determinaţi cel mai mic număr natural nenul n pentru care:

a) $\sqrt{45 \cdot n} \in \mathbb{N}$; b) $\sqrt{63 \cdot n} \in \mathbb{N}$; c) $\sqrt{75 \cdot n} \in \mathbb{N}$; d) $\sqrt{80 \cdot n} \in \mathbb{N}$.

14. Calculaţi rădăcina pătrată a numărului natural n, în următoarele cazuri:

a) $n = \sqrt{225} + \sqrt{100} - \sqrt{81}$; b) $n = \sqrt{324} + \sqrt{25} + \sqrt{169}$;

c) $n = 3\sqrt{256} - \sqrt{16} + \sqrt{400}$; d) $n = \sqrt{324} - \sqrt{49} + 5\sqrt{196}$.

15. Calculaţi rădăcina pătrată a numărului natural n, în următoarele cazuri:

a) $n = (\sqrt{576} + \sqrt{256}) : \sqrt{100}$; b) $n = \sqrt{324} : (\sqrt{256} - \sqrt{196})$;

c) $n = (\sqrt{900} + \sqrt{324}) : \sqrt{144}$; d) $n = \sqrt{144} \cdot (\sqrt{289} - \sqrt{196})$.

16. Determinaţi mulţimile:

a) $A = \{n \in \mathbb{N} \mid 1 < \sqrt{n} < 2\}$; b) $B = \{n \in \mathbb{N} \mid 2 \le \sqrt{n} < 3\}$;

c) $C = \{n \in \mathbb{N} \mid 3 < \sqrt{n} \le 4\}$; d) $D = \{n \in \mathbb{N} \mid 4 \le \sqrt{n} \le 5\}$.

17. Determinaţi numerele naturale consecutive m şi n pentru care $m < x < n$, în fiecare din cazurile:

a) $x = \sqrt{35}$; b) $x = \sqrt{51}$; c) $x = \sqrt{73}$; d) $x = \sqrt{94}$.

18. Determinaţi numerele naturale consecutive p şi q pentru care $p < x < q$, în următoarele cazuri:

a) $x = \sqrt{27,5}$; b) $x = \sqrt{43,2}$; c) $x = \sqrt{61,7}$; d) $x = \sqrt{79,8}$.

19. Calculaţi:

a) $\sqrt{\frac{1}{49}} + \sqrt{\frac{1}{16}}$; b) $\sqrt{\frac{1}{25}} - \sqrt{\frac{1}{36}}$; c) $\sqrt{\frac{1}{16}} + \sqrt{\frac{1}{36}}$;

d) $\sqrt{\frac{49}{64}} - \sqrt{\frac{25}{144}}$; e) $\sqrt{\frac{81}{25}} - \sqrt{\frac{9}{100}}$; f) $\sqrt{\frac{81}{400}} + \sqrt{\frac{16}{25}}$.

EDITURA PARALELA 45

20. Calculaţi:

a) $\sqrt{\frac{1}{16}}:\left(\sqrt{\frac{4}{9}}+\sqrt{\frac{49}{36}}-\sqrt{\frac{9}{144}}\right)$; b) $\sqrt{\frac{1}{64}}:\left(\sqrt{\frac{100}{9}}-\sqrt{\frac{25}{16}}-\sqrt{\frac{9}{64}}\right)$;

c) $\left(\sqrt{\frac{225}{81}}-\sqrt{\frac{121}{36}}-\sqrt{\frac{49}{16}}\right):\sqrt{\frac{1}{36}}$; d) $\left(\sqrt{\frac{169}{400}}-\sqrt{\frac{81}{100}}+\sqrt{\frac{64}{25}}\right):\sqrt{\frac{1}{25}}$.

21. Arătaţi că $x \in \mathbb{Q}$ în următoarele cazuri:

a) $x=\sqrt{1+\sqrt{\frac{25}{16}}}:\sqrt{\frac{81}{64}}$; b) $x=\sqrt{\frac{25}{64}}:\sqrt{9-\sqrt{\frac{121}{16}}}$; c) $x=\sqrt{\frac{25}{36}}:\sqrt{2+\sqrt{\frac{49}{81}}}$.

22. Arătaţi că $n \in \mathbb{N}$ în următoarele cazuri:

a) $n=\sqrt{1,44}+\sqrt{2,25}+\sqrt{5,29}$; b) $n=\sqrt{1,96}+\sqrt{2,89}+\sqrt{8,41}$;

c) $n=\sqrt{2,56}+\sqrt{6,76}+\sqrt{7,84}$.

23. Calculaţi:

a) $\left[\sqrt{1,3(8):0,5}+\sqrt{2\frac{14}{25}}\right]:\sqrt{1,96}$; b) $\left[\sqrt{0,8(3):1,2}-\sqrt{1\frac{40}{81}}\right]:\sqrt{0,49}$.

Exerciţii şi probleme de dificultate avansată

24. Determinaţi cel mai mic număr natural nenul n, pentru care:

a) $\sqrt{\frac{12\cdot n}{245}} \in \mathbb{Q}$; b) $\sqrt{\frac{968}{n\cdot 75}} \in \mathbb{Q}$. c) $\sqrt{\frac{27\cdot n}{448}} \in \mathbb{Q}$.

25. Se consideră $p = 1\cdot 2\cdot 3\cdot 4\cdot 5\cdot 6\cdot 7\cdot 8\cdot 9\cdot 10$. Este posibil ca înlocuind unul dintre factorii produsului cu o cifră să avem $\sqrt{p} \in \mathbb{N}$? Justificaţi răspunsul.

Ce notă merit?
Test de evaluare stadială

Se acordă 1 punct din oficiu.

(3p) **1.** Calculaţi:

a) $\left(\sqrt{100}+\sqrt{64}\right):\sqrt{9}$; b) $\sqrt{49}\cdot\left(\sqrt{4}-\sqrt{196}\right)$; c) $\sqrt{144}:\left(\sqrt{1}+\sqrt{121}\right)$.

(3p) **2.** Determinaţi mulţimea $E=\{n\in\mathbb{N} \mid 5<\sqrt{n}<6\}$ şi precizaţi cardinalul ei.

(3p) **3.** Rotunjiţi la prima zecimală numărul:

$$a=\left(\sqrt{\frac{9}{64}}+\sqrt{\frac{25}{16}}-\sqrt{\frac{121}{100}}\right):\sqrt{1,2:0,8(3)}.$$

EDITURA PARALELA 45

GEOMETRIE

Capitolul I
PATRULATERUL

Lecția 1. Patrulaterul convex

Citesc și rețin

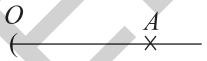

Definiție: Fiind date punctele distincte O și A, numim **semidreaptă deschisă** cu originea în punctul O mulțimea punctelor de pe dreapta OA situate de aceeași parte cu A față de O.
Notăm $(OA$.

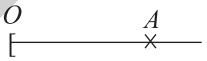

Definiție: Fiind date punctele distincte O și A, numim **semidreaptă închisă** cu originea în punctul O reuniunea $(OA \cup \{A\}$.
Notăm $[OA$.

Observații:
1. $O \notin (OA$.
2. $O \in [OA$.

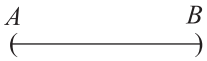

Definiție: Fiind date punctele distincte A și B, numim **segment deschis** de extremități A și B mulțimea punctelor de pe dreapta AB situate între A și B.
Notăm (AB) sau (BA).

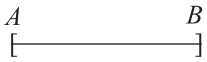

Definiție: Fiind date punctele distincte A și B, numim **segment închis** de extremități A și B reuniunea $(AB) \cup \{A, B\}$.
Notăm $[AB]$ sau $[BA]$.

Observații:
1. $A \notin (AB)$ și $B \notin (AB)$.
2. $A \in [AB]$ și $B \in [AB]$.

Definiție: Punctul C se numește interior segmentului $[AB]$ dacă $C \in (AB)$.

Notații:
1. Măsura unghiului $\sphericalangle XOY$ se notează $m(\sphericalangle XOY)$.
2. Distanța de la punctul A la dreapta a se notează $d(A, a)$.

Definiție: Numim **patrulater** de vârfuri A, B, C și D reuniunea $[AB] \cup [BC] \cup [CD] \cup$ $\cup [DA]$, unde punctele distincte A, B, C și D îndeplinesc condițiile:
– oricare trei dintre ele sunt necoliniare;
– $[AB] \cap [CD] = \varnothing$, $[BC] \cap [AD] = \varnothing$.
Patrulaterul de vârfuri A, B, C și D se notează $ABCD$.

EDITURA PARALELA 45

Definiţie: Un **patrulater** se numeşte **convex** dacă dreapta determinată de oricare două vârfuri alăturate ale acestuia **nu separă** celelalte două vârfuri ale patrulaterului.

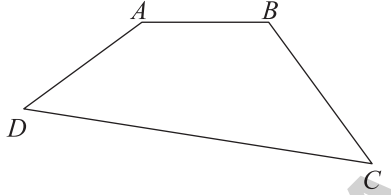

Construcţie:

Elemente:

a) vârfurile patrulaterului: A, B, C, D;

b) laturile patrulaterului: $[AB]$, $[BC]$, $[CD]$, $[DA]$;

c) unghiurile patrulaterului: $\sphericalangle A$, $\sphericalangle B$, $\sphericalangle C$, $\sphericalangle D$;

d) diagonalele patrulaterului: $[AC]$, $[BD]$.

Laturile $[AB]$ şi $[BC]$, $[BC]$ şi $[CD]$ etc. se numesc **alăturate**, iar laturile $[AB]$ şi $[CD]$, respectiv $[BC]$ şi $[DA]$ se numesc **opuse**.

Unghiurile $\sphericalangle A$ şi $\sphericalangle B$, $\sphericalangle B$ şi $\sphericalangle C$ etc. se numesc **alăturate**, iar unghiurile $\sphericalangle A$ şi $\sphericalangle C$, respectiv $\sphericalangle B$ şi $\sphericalangle D$ se numesc **opuse**.

Proprietăţi:

Teoremă: Suma măsurilor unghiurilor unui patrulater convex este egală cu **360°**.

Definiţie: Perimetrul patrulaterului convex $ABCD$ este dat de formula:

$$\mathcal{P}_{ABCD} = AB + BC + CD + DA.$$

Cum se aplică?

1. Fie $ABCD$ un patrulater convex. Dacă $m(\sphericalangle A) = 60°$, $m(\sphericalangle B) = 73°$ şi $m(\sphericalangle C) = 135°$, aflaţi $m(\sphericalangle D)$.

Soluţie:

$m(\sphericalangle A) + m(\sphericalangle B) + m(\sphericalangle C) + m(\sphericalangle D) = 360°$, deci $60° + 73° + 135° + m(\sphericalangle D) = 360°$ sau $268° + m(\sphericalangle D) = 360°$, de unde rezultă că $m(\sphericalangle D) = 360° - 268°$ şi obţinem $m(\sphericalangle D) = 92°$.

2. Calculaţi perimetrul patrulaterului convex $DEFG$, cu $DE = 7$ cm, $EF = 5$ cm, $FG = 3$ cm şi $GD = 6$ cm.

Soluţie:

$\mathcal{P}_{DEFG} = DE + EF + FG + GD = 7\text{ cm} + 5\text{ cm} + 3\text{ cm} + 6\text{ cm} = 21\text{ cm}$.

3. Determinaţi măsurile unghiurilor patrulaterului convex $MNPQ$ ştiind că $m(\sphericalangle M) = 5m(\sphericalangle P)$, $m(\sphericalangle N) = 2m(\sphericalangle P)$ şi $m(\sphericalangle Q) = 4m(\sphericalangle P)$.

Soluţie:

$m(\sphericalangle M) + m(\sphericalangle N) + m(\sphericalangle P) + m(\sphericalangle Q) = 360°$, deci $5m(\sphericalangle P) + 2m(\sphericalangle P) + m(\sphericalangle P) + 4m(\sphericalangle P) = 360°$, deci $12m(\sphericalangle P) = 360°$, de unde rezultă că $m(\sphericalangle P) = 360° : 12$ şi obţinem $m(\sphericalangle P) = 30°$; $m(\sphericalangle M) = 5 \cdot 30° = 150°$; $m(\sphericalangle N) = 2 \cdot 30° = 60°$ şi $m(\sphericalangle Q) = 4 \cdot 30° = 120°$.

EDITURA PARALELA 45

Ştiu să rezolv

Exerciţii şi probleme de dificultate minimă

1.

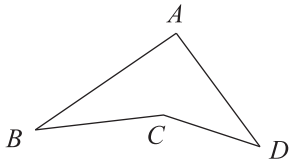

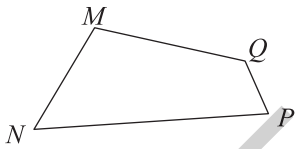

Completaţi spaţiul punctat cu răspunsul corect. Dintre patrulaterele *ABCD* şi *MNPQ* reprezentate în figurile următoare, cel convex este patrulaterul ..... .

2. Construiţi patrulaterul convex *ABCD* şi notaţi cu *O* punctul de intersecţie al diagonalelor acestuia.

3.

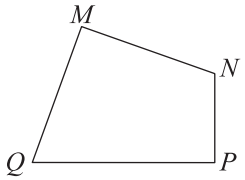

În figura alăturată este reprezentat patrulaterul convex *MNPQ*. Stabiliţi valoarea de adevăr a propoziţiilor:

a) $\sphericalangle M$ şi $\sphericalangle N$ sunt alăturate; ☐
b) $\sphericalangle P$ şi $\sphericalangle Q$ sunt opuse; ☐
c) $\sphericalangle N$ şi $\sphericalangle Q$ sunt alăturate; ☐
d) $\sphericalangle M$ şi $\sphericalangle P$ sunt opuse. ☐

4.

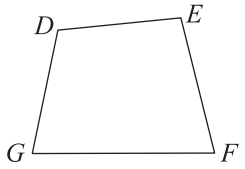

În figura alăturată este reprezentat patrulaterul convex *DEFG*. Stabiliţi valoarea de adevăr a propoziţiilor:

a) laturile [*DE*] şi [*FG*] sunt alăturate; ☐
b) laturile [*DG*] şi [*FG*] sunt opuse; ☐
c) laturile [*DE*] şi [*EF*] sunt alăturate; ☐
d) laturile [*DG*] şi [*EF*] sunt opuse. ☐

5. Încercuiţi litera corespunzătoare răspunsului corect.

Suma măsurilor unghiurilor unui patrulater convex este egală cu:

A. 180°; B. 300°; C. 360°; D. 400°.

6. Stabiliţi valoarea de adevăr a propoziţiei: „Patrulaterul convex care are unghiurile congruente este dreptunghi sau pătrat.” ☐

7. Fie *ABCD* un patrulater convex. Dacă:

a) m($\sphericalangle A$) = 55°, m($\sphericalangle B$) = 75° şi m($\sphericalangle C$) = 120°, aflaţi m($\sphericalangle D$);

EDITURA PARALELA 45

b) m($\sphericalangle B$) = 83°, m($\sphericalangle C$) = 90° şi m($\sphericalangle D$) = 102°, aflaţi m($\sphericalangle A$).

8. Calculaţi perimetrul patrulaterului convex *MNPQ* în următoarele cazuri:

a) $MN = 3$ cm, $NP = 5$ cm, $PQ = 9$ cm şi $QM = 6$ cm;

b) $MN = 8$ cm, $NP = 7$ cm, $PQ = 5$ cm şi $QM = 4$ cm.

9. Stabiliţi valoarea de adevăr a propoziţiei: „Patrulaterul convex care are laturile congruente este pătrat.” ☐

Exerciţii şi probleme de dificultate medie

10. Se consideră patrulaterul convex *ABCD* care are perimetrul egal cu 41 cm şi $[AB] \equiv$ $\equiv [BC]$. Ştiind că:

a) $AB = 8$ cm şi $CD = 13$ cm, aflaţi *AD*; b) $CD = 9$ cm şi $DA = 15$ cm, aflaţi *BC*.

11. Patrulaterul convex *DEFG* are perimetrul egal cu 90 cm. Determinaţi lungimile laturilor patrulaterului, ştiind că acestea se exprimă prin patru numere naturale consecutive.

12. Determinaţi măsurile unghiurilor patrulaterului convex *MNPQ* în următoarele cazuri:

a) m($\sphericalangle N$) = 2m($\sphericalangle M$), m($\sphericalangle P$) = 3m($\sphericalangle M$) şi m($\sphericalangle Q$) = 4m($\sphericalangle M$);

b) m($\sphericalangle M$) = 4m($\sphericalangle N$), m($\sphericalangle P$) = 5m($\sphericalangle N$) şi m($\sphericalangle Q$) = 5m($\sphericalangle N$).

13. Determinaţi măsurile unghiurilor unui patrulater convex, ştiind că acestea se exprimă prin patru numere naturale impare consecutive.

14. Determinaţi măsurile unghiurilor patrulaterului convex *ABCD*, ştiind că:

a) m($\sphericalangle B$) = 2m($\sphericalangle A$), m($\sphericalangle C$) = m($\sphericalangle A$) + 50° şi m($\sphericalangle D$) = 3m($\sphericalangle A$) – 47°;

b) m($\sphericalangle A$) = m($\sphericalangle D$) + 35°, m($\sphericalangle B$) = 3m($\sphericalangle D$) şi m($\sphericalangle C$) = 3m($\sphericalangle D$) – 43°.

15. Determinaţi lungimile laturilor patrulaterului convex *ABCD* cu perimetrul de 100 cm, ştiind că:

a) $BC = 2AB$, $CD = AB + 13$ cm şi $DA = AB - 8$ cm;

b) $AB = AD + 15$ cm, $BC = 3AD$ şi $CD = AD - 5$ cm.

EDITURA PARALELA 45

Cuprins

TESTE DE EVALUARE INIŢIALĂ 5

ALGEBRĂ

CAPITOLUL I. MULŢIMEA NUMERELOR REALE

Lecţia 1. Rădăcina pătrată a pătratului unui număr natural. Estimarea rădăcinii pătrate dintr-un număr raţional 8
Lecţia 2. Scoaterea factorilor de sub radical. Introducerea factorilor sub radical 12
Lecţia 3. Numere iraţionale. Mulţimea numerelor reale 15
Lecţia 4. Modulul unui număr real 18
Lecţia 5. Compararea şi ordonarea numerelor reale 22
Lecţia 6. Reprezentarea numerelor reale pe axa numerelor prin aproximări 26
Teste de evaluare sumativă 30
Lecţia 7. Adunarea şi scăderea numerelor reale 31
Lecţia 8. Înmulţirea numerelor reale 36
Lecţia 9. Puterea cu exponent număr întreg a numerelor reale 41
Lecţia 10. Împărţirea numerelor reale 45
Lecţia 11. Raţionalizarea numitorului de forma $a\sqrt{b}$; $a, b \in \mathbb{Q}$, $a \neq 0$, $b > 0$ 50
Teste de evaluare sumativă 55
Lecţia 12. Media aritmetică şi media aritmetică ponderată a n numere reale, $n \geq 2$ 57
Lecţia 13. Media geometrică a două numere reale pozitive 61
Lecţia 14. Ecuaţia de forma $x^2 = a$, unde $a \in \mathbb{R}$ 64
Teste de evaluare sumativă 67
Fişă pentru portofoliul elevului 69
Probleme din realitatea cotidiană 71

GEOMETRIE

CAPITOLUL I. PATRULATERUL

Lecţia 1. Patrulaterul convex 73
Lecţia 2. Paralelogramul 77
Lecţia 3. Dreptunghiul 82
Lecţia 4. Rombul 86
Lecţia 5. Pătratul 90
Lecţia 6. Linia mijlocie în triunghi 94
Lecţia 7. Centrul de greutate al triunghiului 99
Teste de evaluare sumativă 102
Lecţia 8. Trapezul. Trapezul isoscel 104
Lecţia 9. Linia mijlocie în trapez 109
Lecţia 10. Perimetrul şi aria triunghiului 113
Lecţia 11. Perimetrul şi aria patrulaterului 117
Teste de evaluare sumativă 124
Fişă pentru portofoliul elevului 125
Probleme din realitatea cotidiană 127

EDITURA PARALELA 45

CAPITOLUL II. CERCUL
Lecţia 12. Unghi înscris în cerc 130
Lecţia 13. Coarde şi arce în cerc 135
Lecţia 14. Tangente dintr-un punct exterior la un cerc 139
Lecţia 15. Poligoane regulate înscrise într-un cerc 143
Lecţia 16. Lungimea cercului şi aria discului 147
Teste de evaluare sumativă 151
Fişă pentru portofoliul elevului 152
Probleme din realitatea cotidiană 154

MODELE DE TEZE PENTRU SEMESTRUL I 157

TESTE DE EVALUARE SEMESTRIALĂ 160

INDICAŢII ŞI RĂSPUNSURI 164

EDITURA PARALELA 45