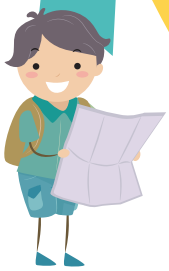

Din nou... comparații

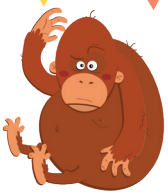

Alege răspunsul corect. Lipește abțibildul.

Aproape – departe

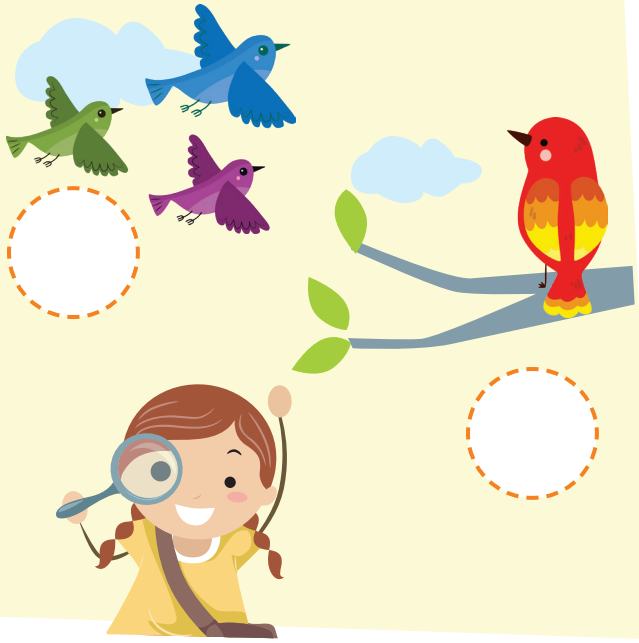

Bifează ce se află aproape.

Repede – încet

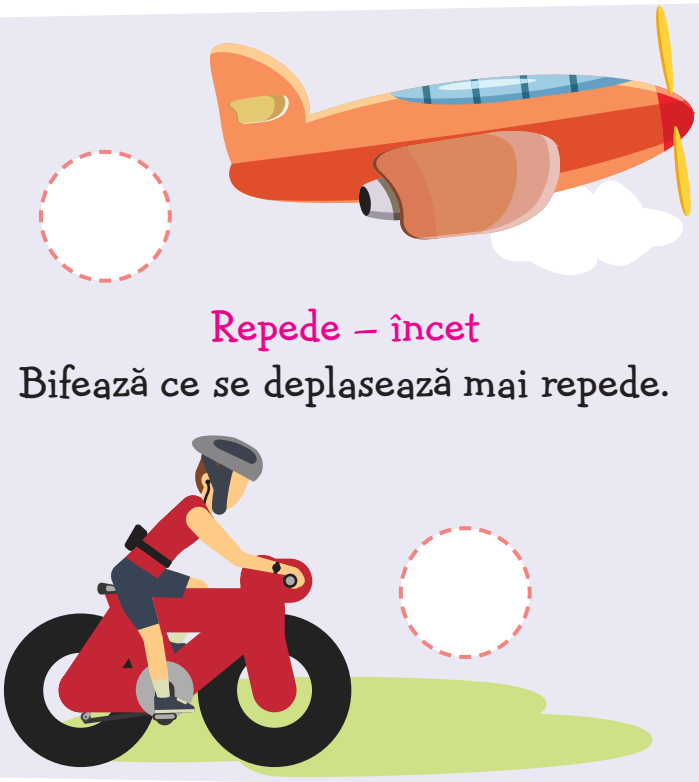

Bifează ce se deplasează mai repede.

Identic – diferit

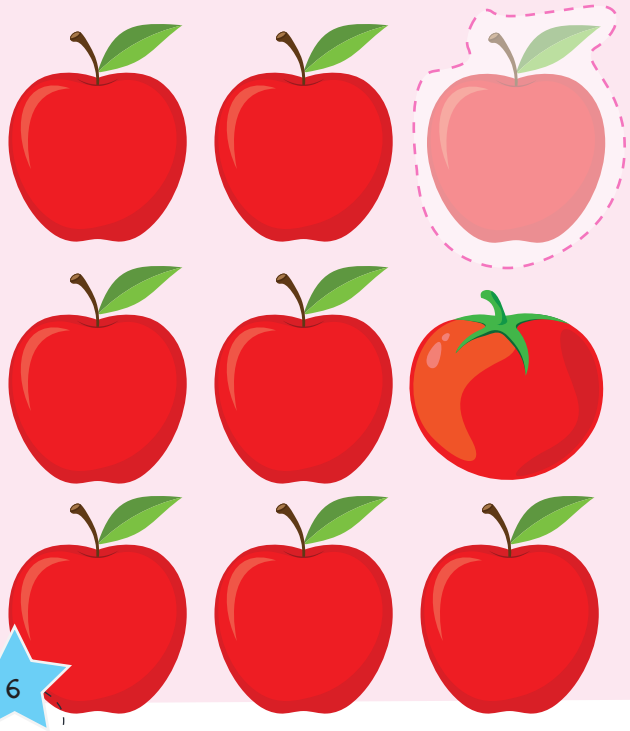

Încercuiește ceea ce este diferit.

Mai multe – mai puține

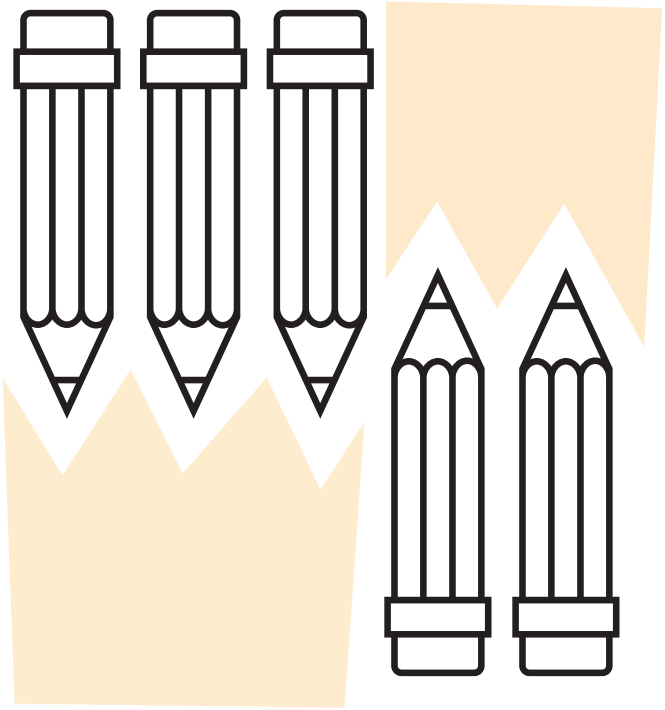

Colorează obiectele care sunt mai multe.

Lung – scurt

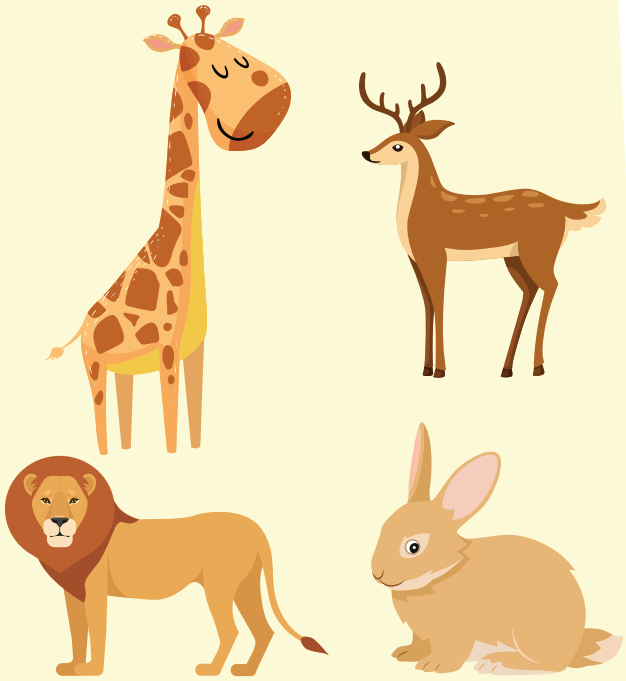

Încercuiește animalul mai lung.

Mic – mare

Încercuiește cel mai mic număr.

7 8

6 12

Par – impar

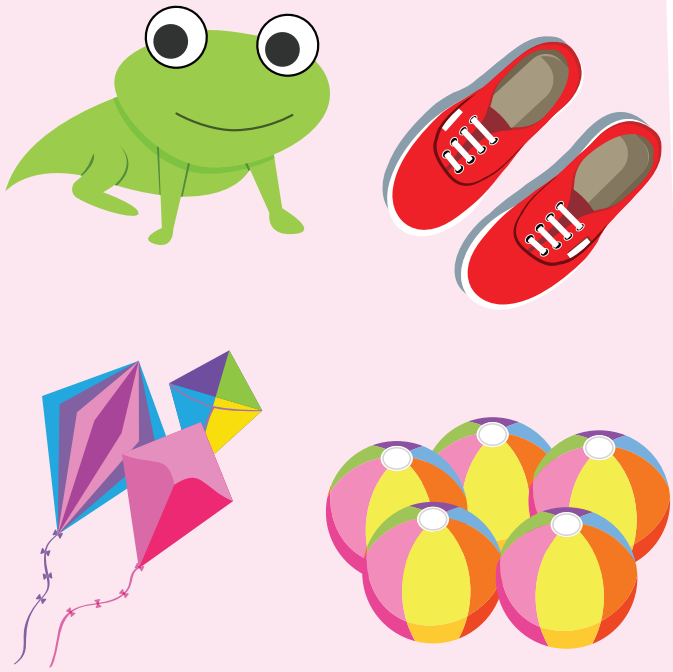

Încercuiește imaginea cu număr par de obiecte.

Asemănător – diferit

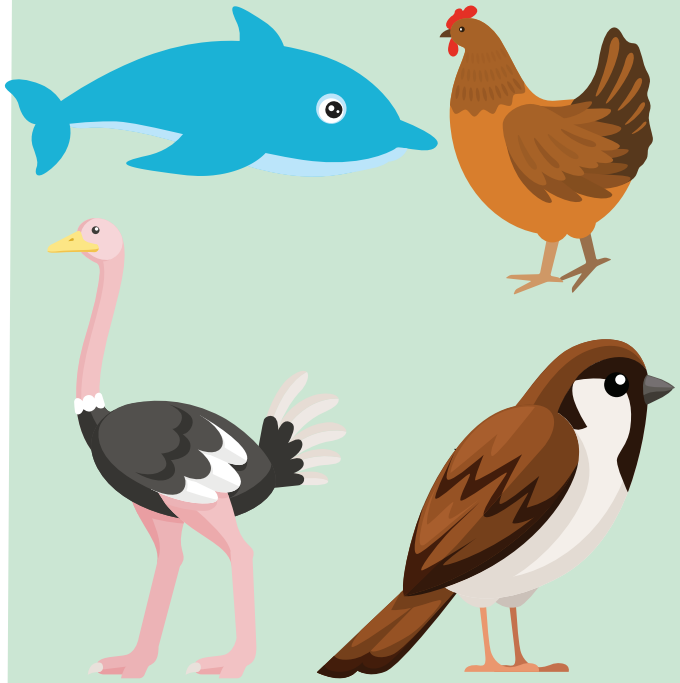

Bifează animalul diferit.

Numere lipsă

Scrie numerele care lipsesc pentru a completa operațiile.

○	−	○	=	5
+		−		+
○	+	1	=	○
=		=		=
12	−	○	=	10

	+	3	=	5
+		+		+
6	−		=	3
+		+		+
2	+	8	=	
+		+		+
	−	2	=	7
=		=		=
		16	=	25

Potrivește-le!

Încercuiește obiectele după indicații. Lipește abțibildul cu pasărea.

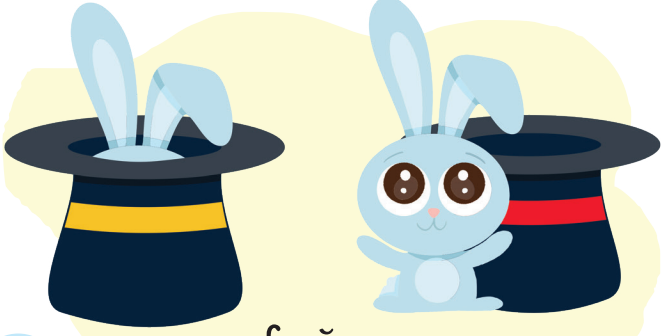

afară

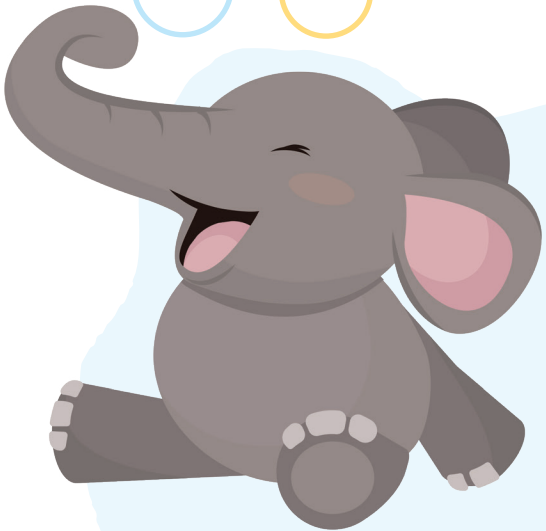

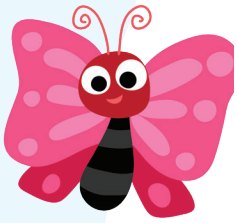

mic

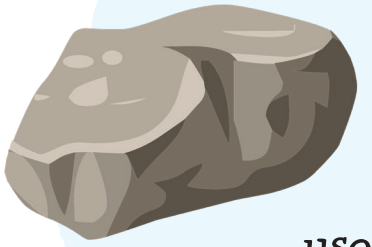

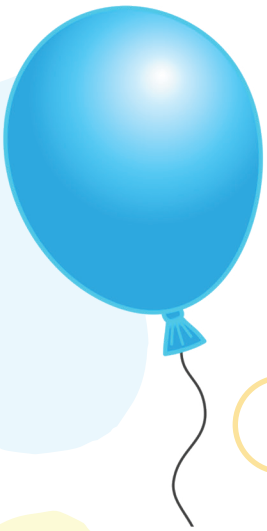

ușor

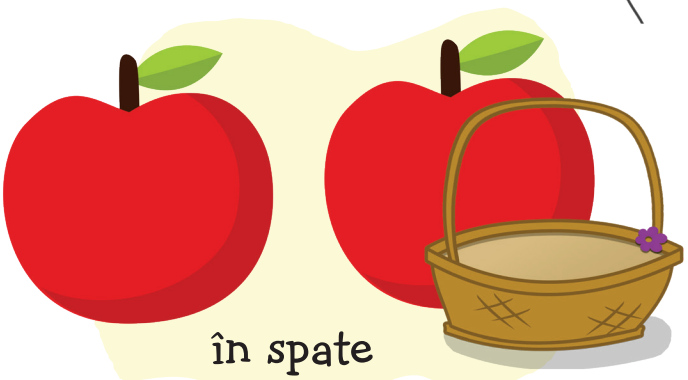

în spate

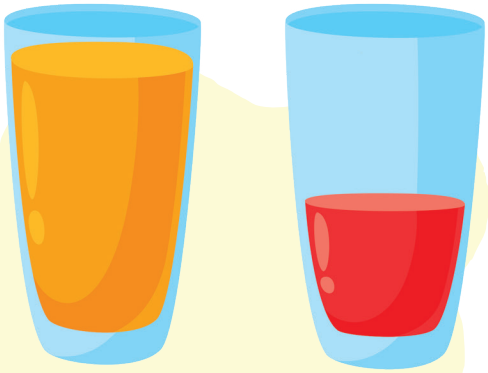

plin

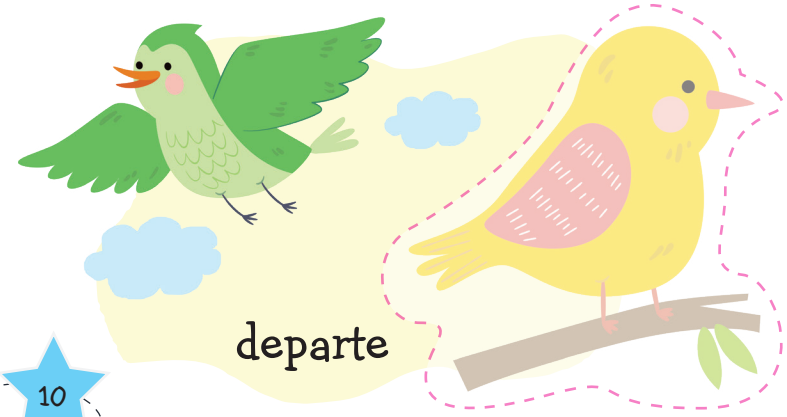

departe

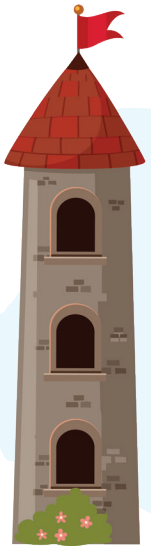

scund

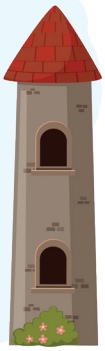

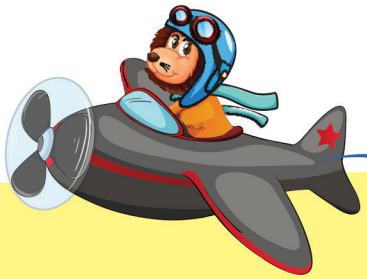

În urcare

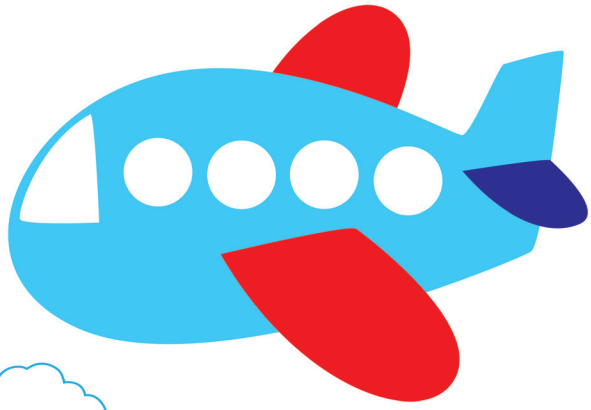

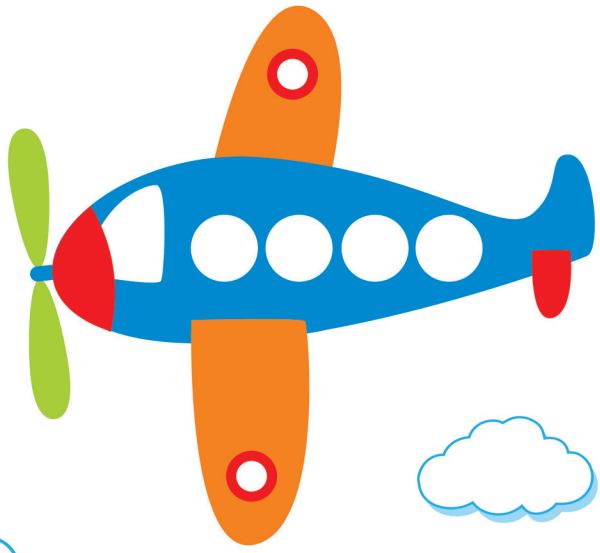

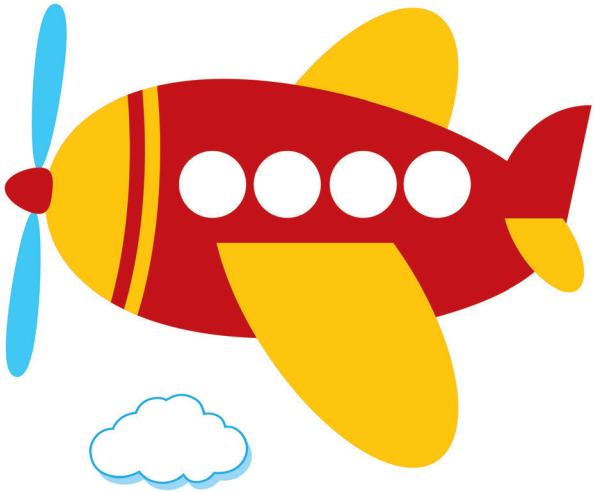

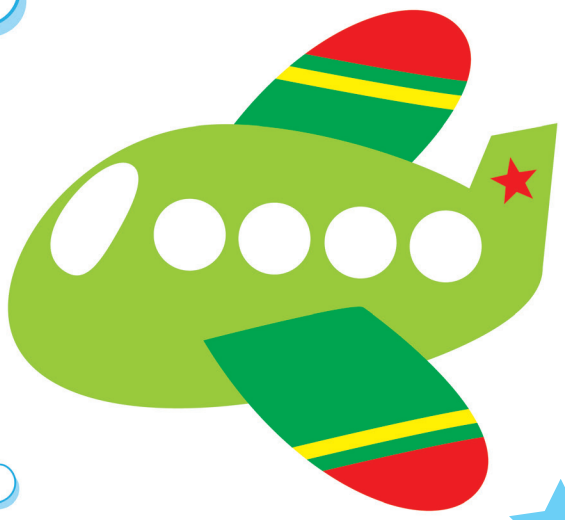

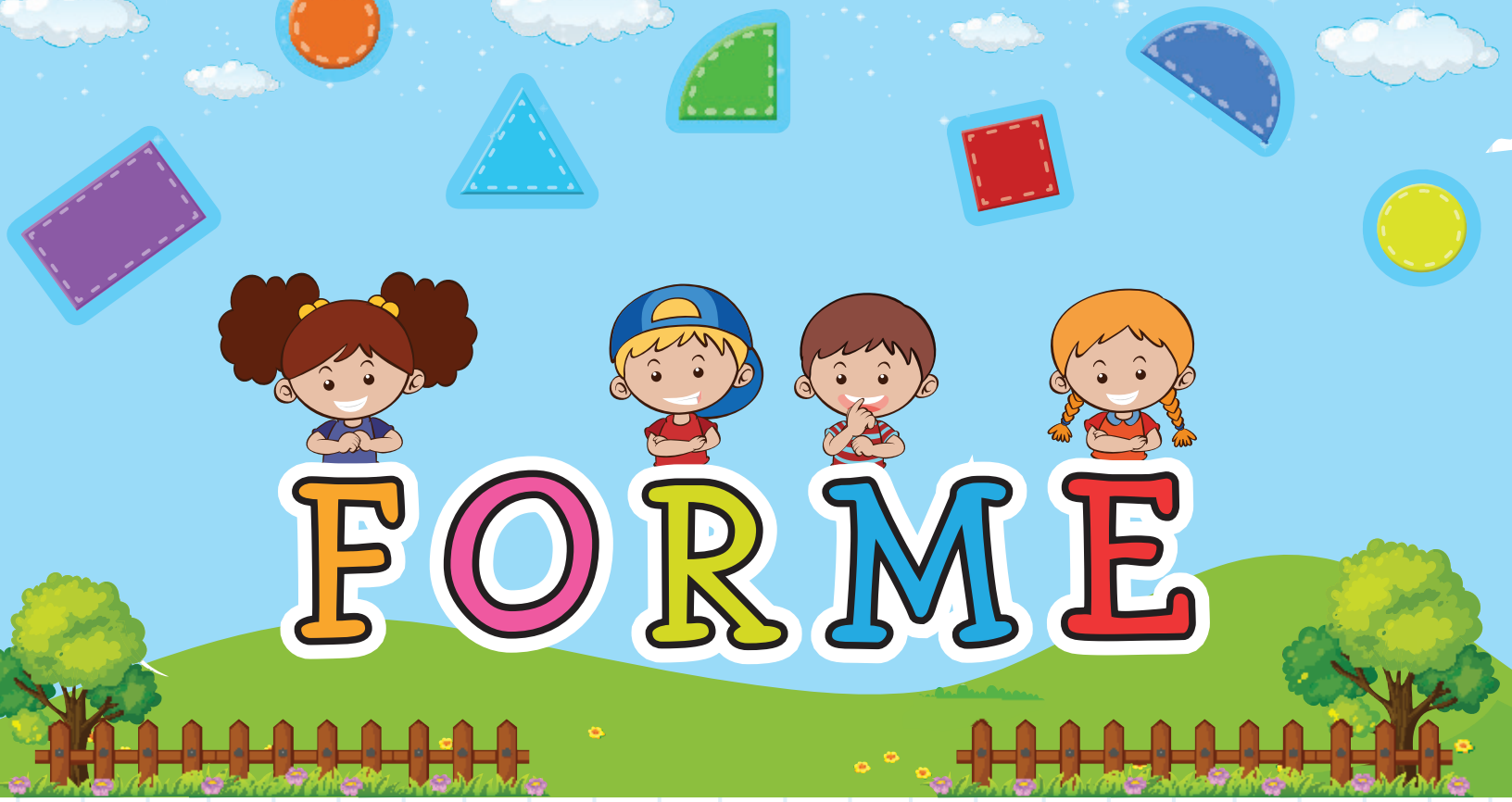

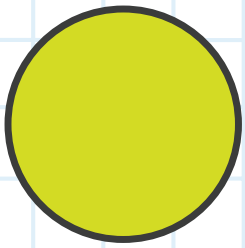

Aranjează numerele în ordine crescătoare, câte o serie pe ferestrele fiecărui avion.

7 5 1 2

12 17 20 13

18 10 19 17

17 11 15 20

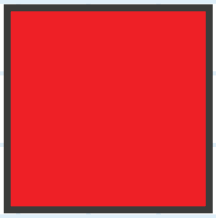

Am ca margine o linie curbă închisă.
Sunt un C _ _ _ .

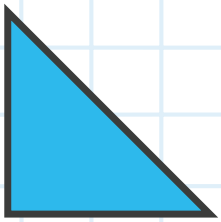

Am 4 laturi și 4 colțuri. Laturile mele au aceeași dimensiune.
Sunt un P _ _ _ _ _ .

Am 3 laturi și 3 colțuri.
Am un unghi drept.
Sunt un T _ _ _ _ _ _ _ .